Mi cuadernillo de matemáticas

1°

Profa. Kempis

Material gratuito

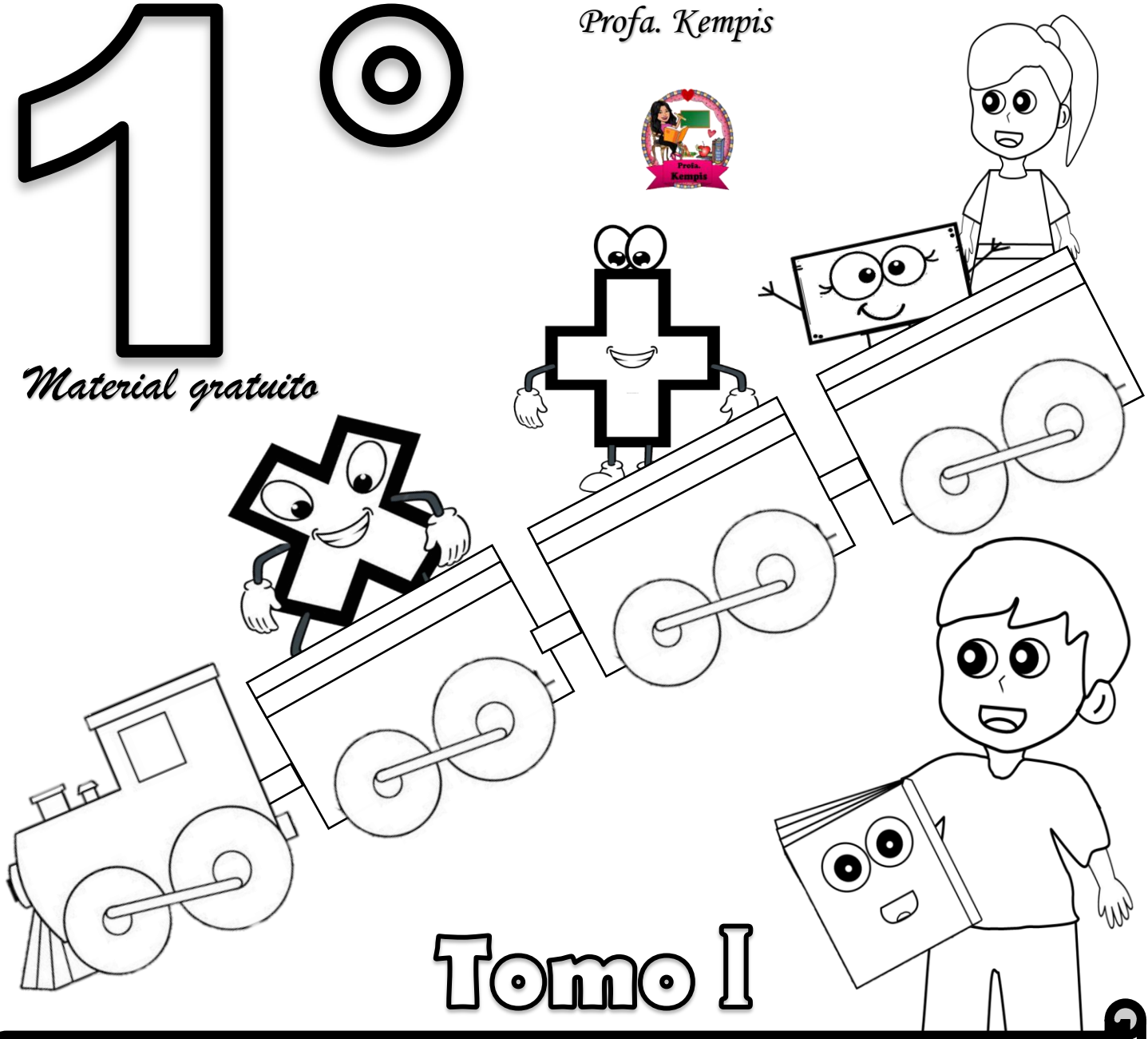

Tomo I

Escuela: _____

Nombre del alumno(a): _____

Grado: _____ **Grupo:** _____

¿Dónde hay más y dónde hay menos?

¿Cómo buscarlo en YouTube?

Profa Kempis ¿Dónde hay más y dónde hay menos?

Observa el siguiente video:
https://www.youtube.com/watch?v=AkRN1zBNsnA

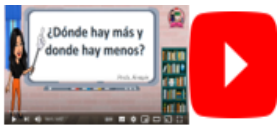

Coloca en el círculo una **X** donde haya más animales

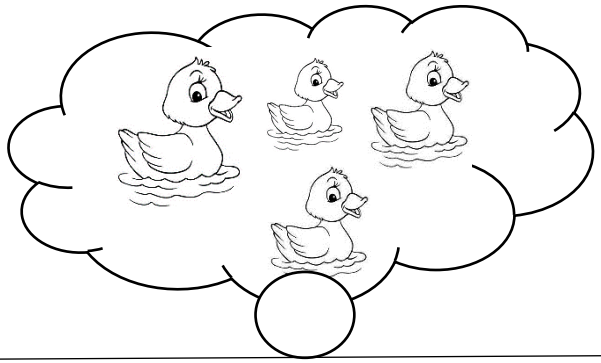

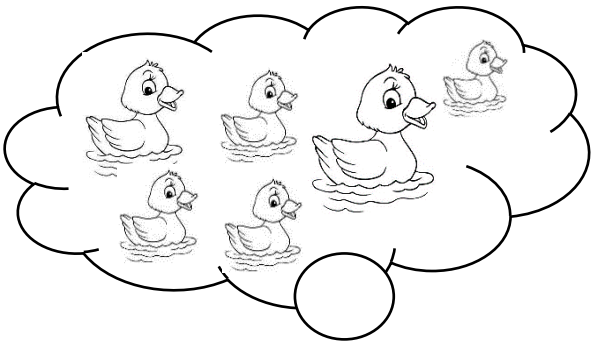

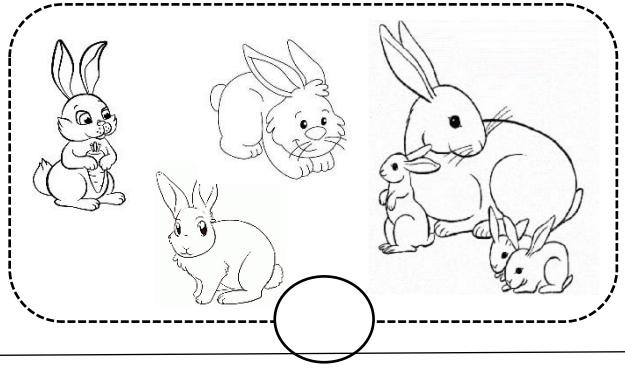

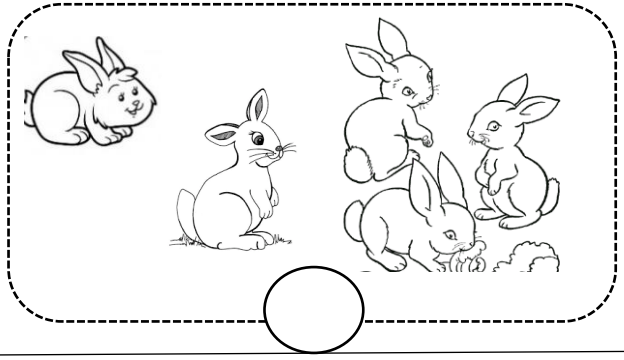

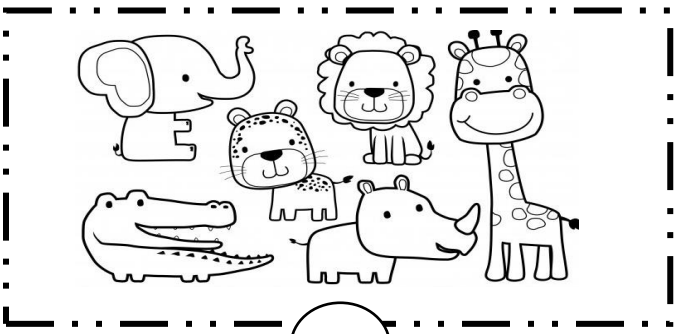

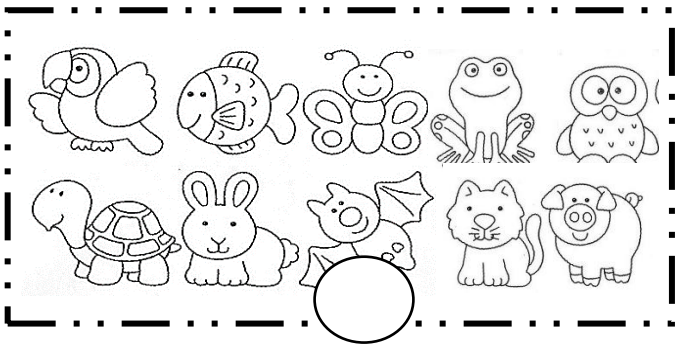

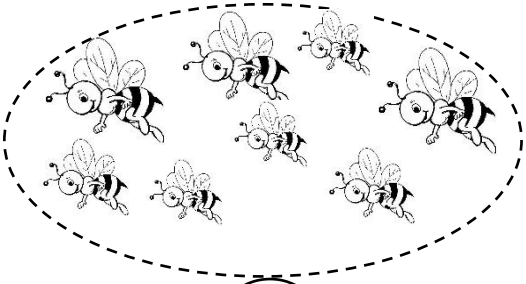

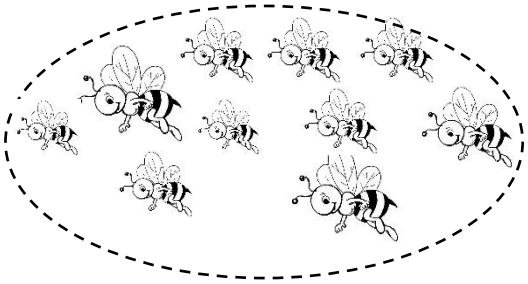

Números del 0 al 10

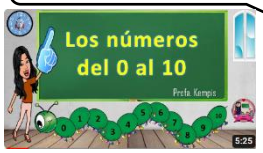

Observa el video y completa escribiendo el número o su nombre:

https://www.youtube.com/watch?v=KyWaHmywTIA&t=2s

¿Cómo buscarlo en YouTube?

Profa Kempis Números del 0 al 10

1 Uno	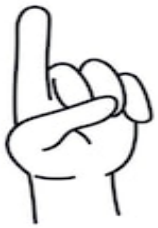
Dos	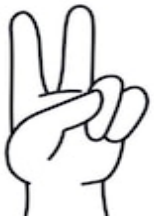
	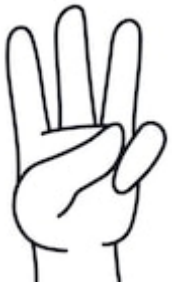
4	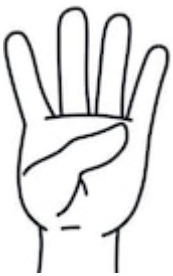
Cinco	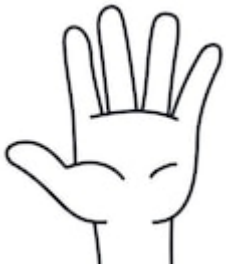

6	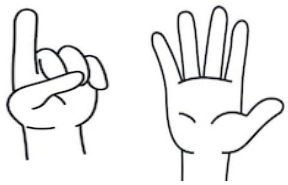
Siete	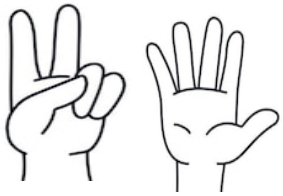
8	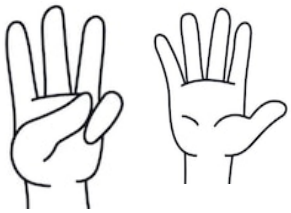
Nueve	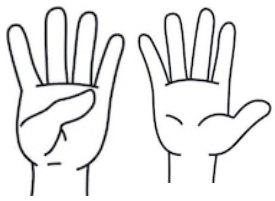
1 Uno	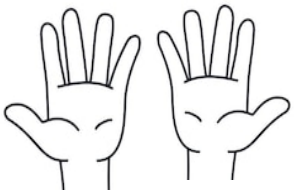

Números del 0 al 10

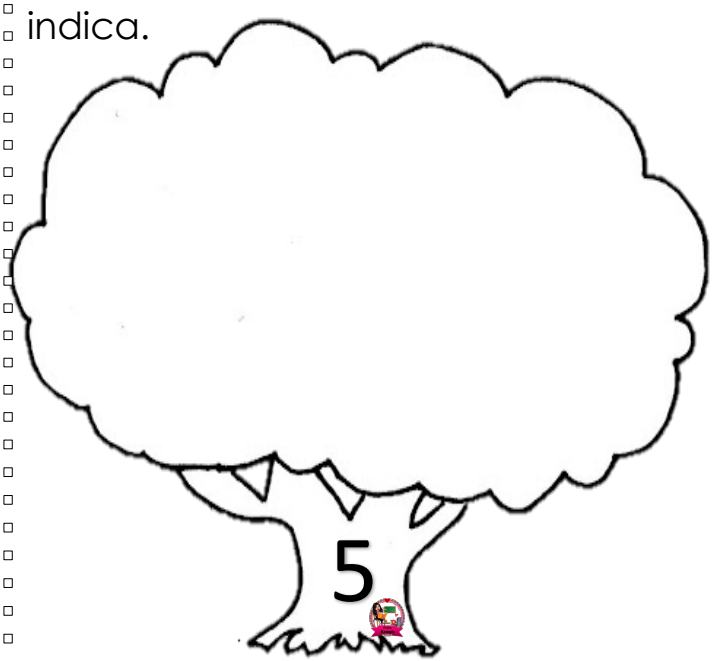

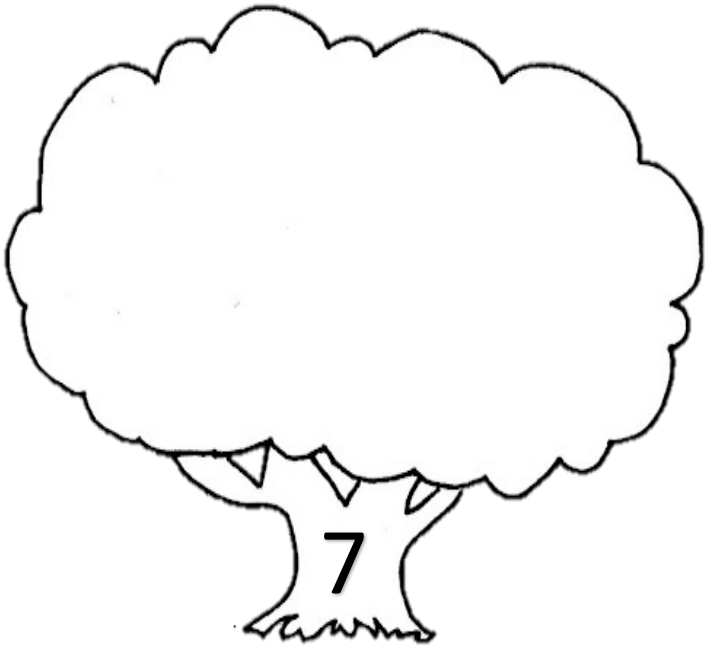

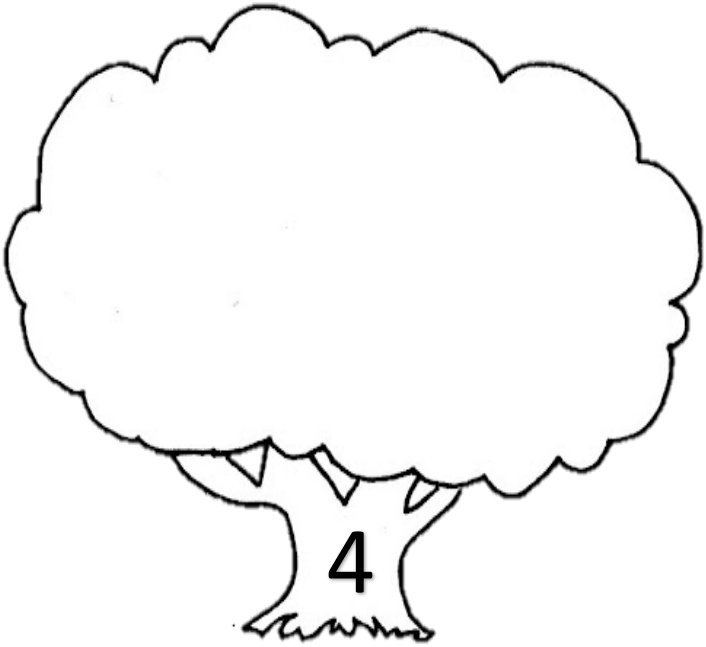

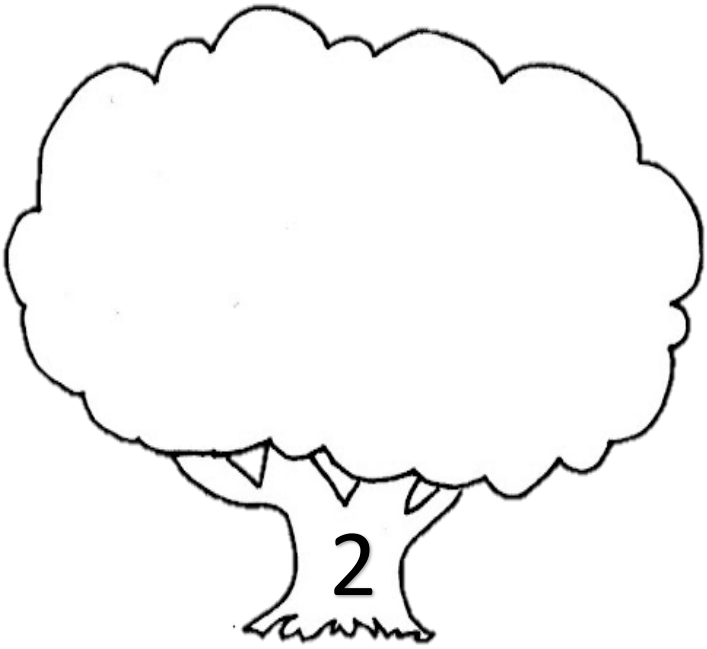

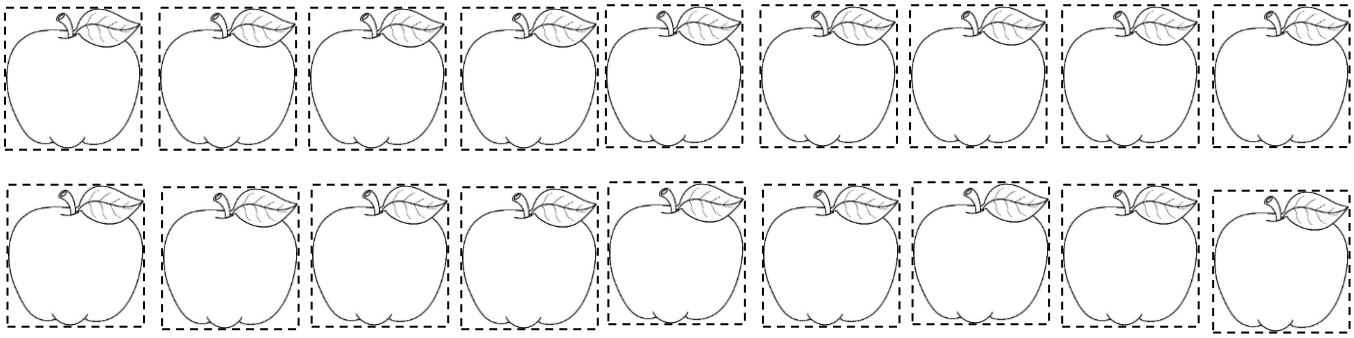

Recorta las manzanas y pega en el árbol la cantidad de manzanas que se indica.

Números del 0 al 10

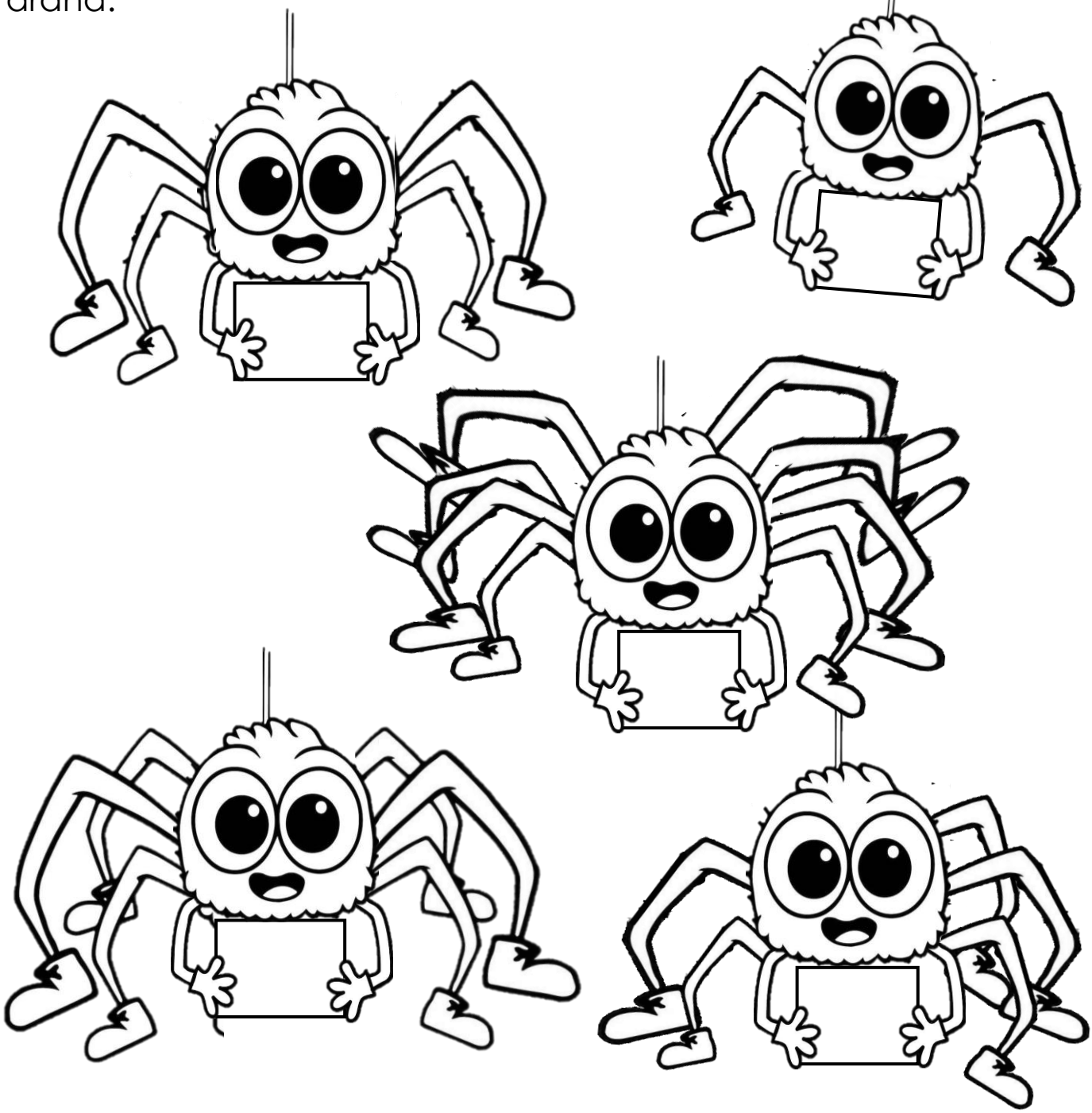

Recorta y pega el número que indica el número de patitas que tiene la araña:

2 8 4 5 6

Números del 0 al 10

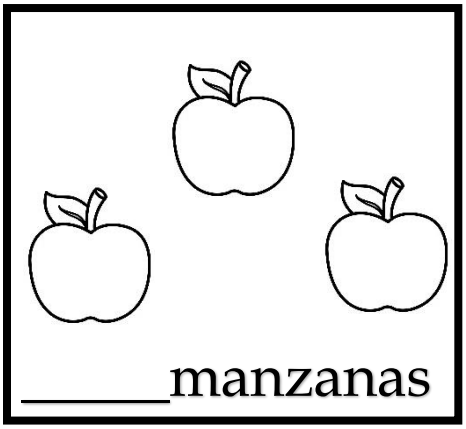

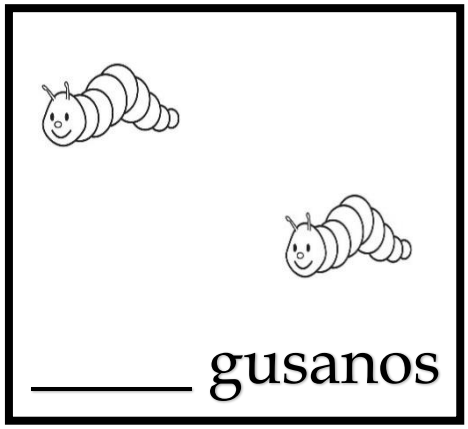

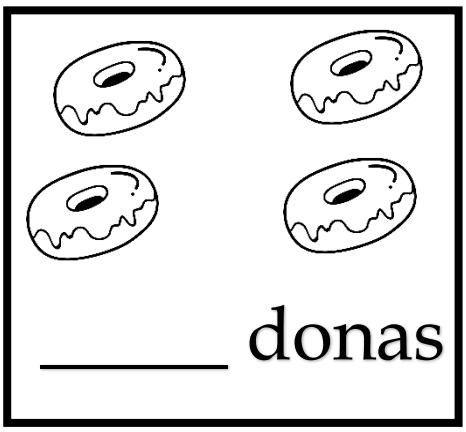

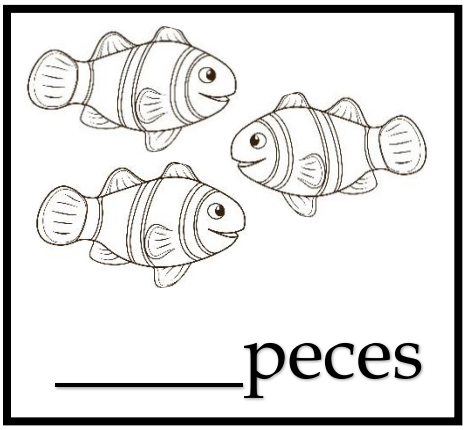

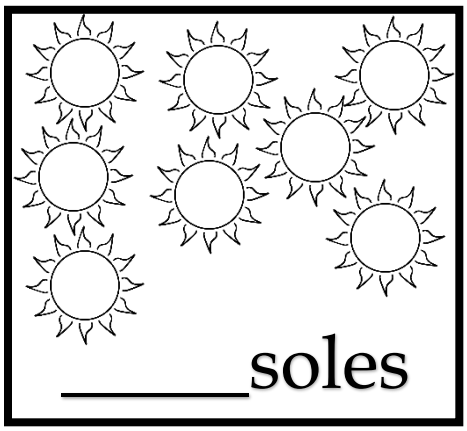

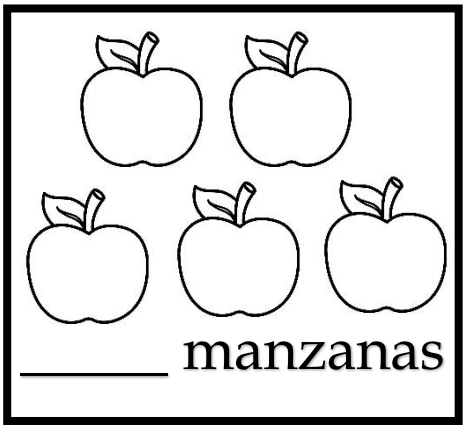

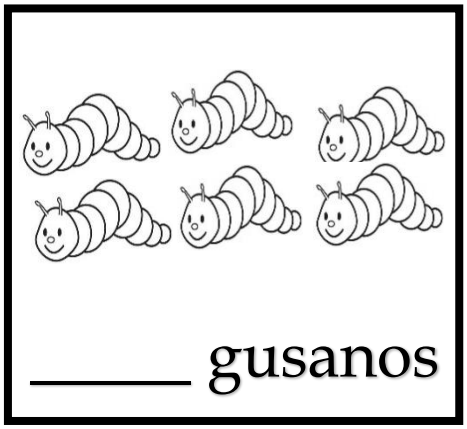

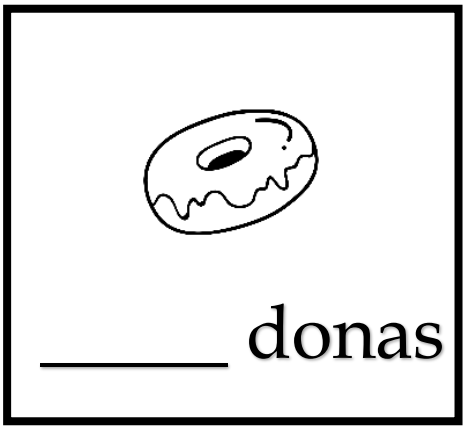

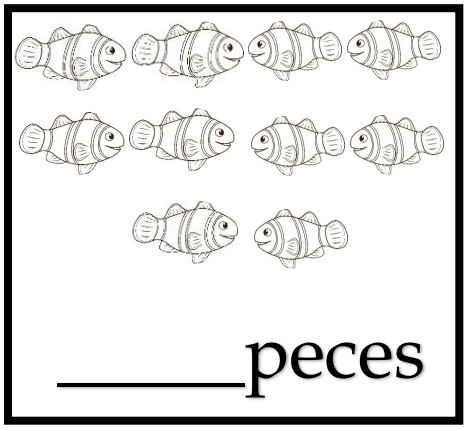

Escribe en la línea la cantidad de objetos que hay en cada recuadro.

A contar…

Observa el video, cuenta, recorta y pega el circulo la manita que representa el conteo de los objetos de cada imagen y en el cuadrado escribe su número, así como en el ejemplo.

https://www.youtube.com/watch?v=TZ3X-NNrU_s

¿Cómo buscarlo en YouTube?

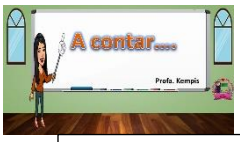

Profa Kempis a contar

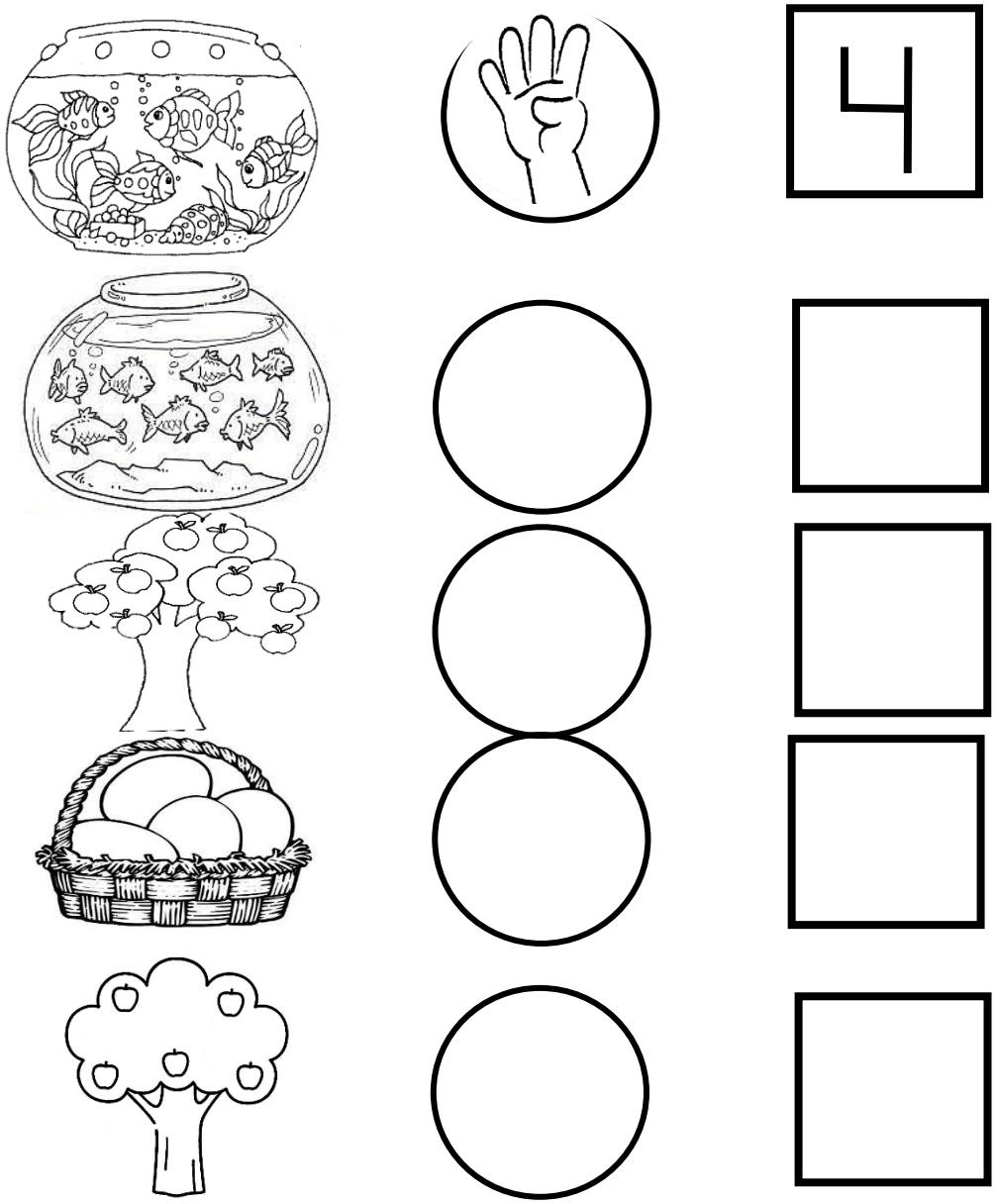

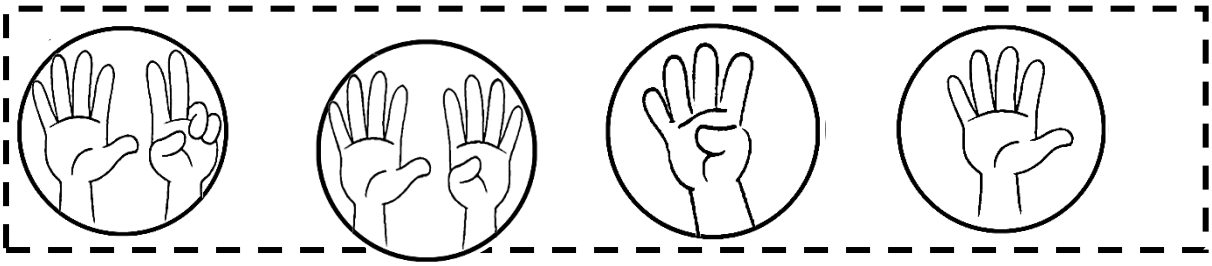

Monedas de $1, $2, $5 y $10

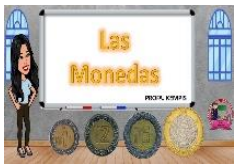

¿Cómo buscarlo en YouTube?

Profa Kempis las monedas

Observa el video y realiza las actividades
https://www.youtube.com/watch?v=7Y-K84qBXXo

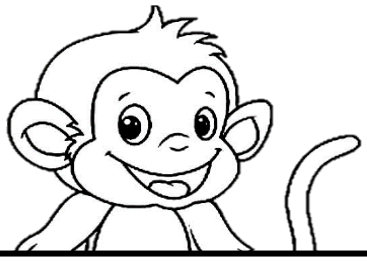

Dibuja el símbolo de pesos

Observa las monedas que necesita cada changuito para tener la cantidad que se indica.

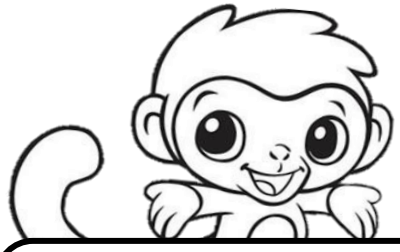

$7

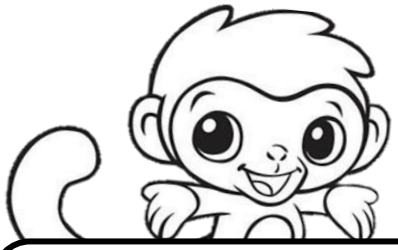

$3

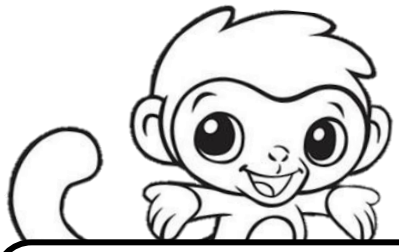

$9

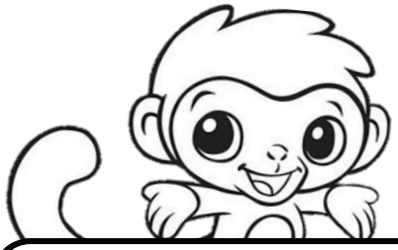

$5

Monedas de $1, $2, $5 y $10

Recorta y pega en el monedero las monedas que se utilizan para pagar cada producto.

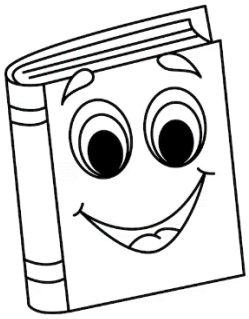

$10

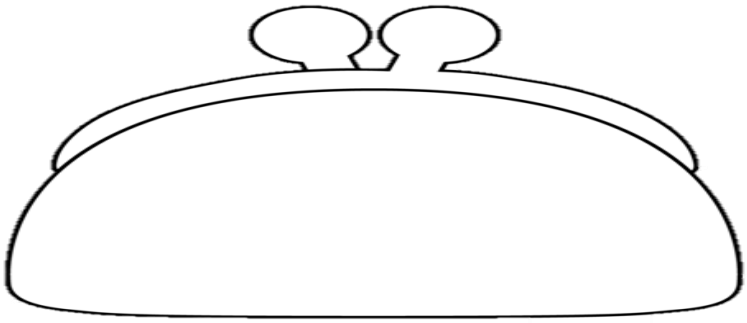

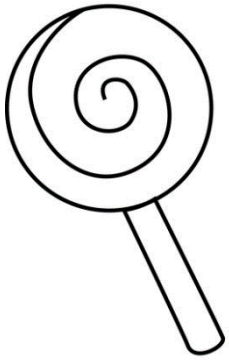

$3

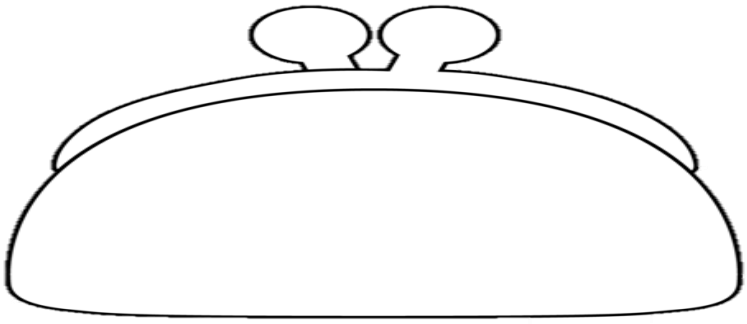

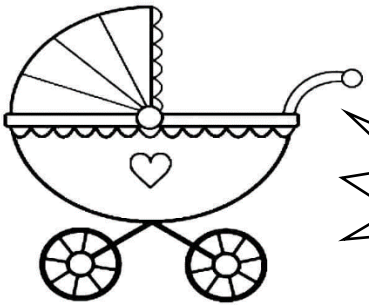

$7

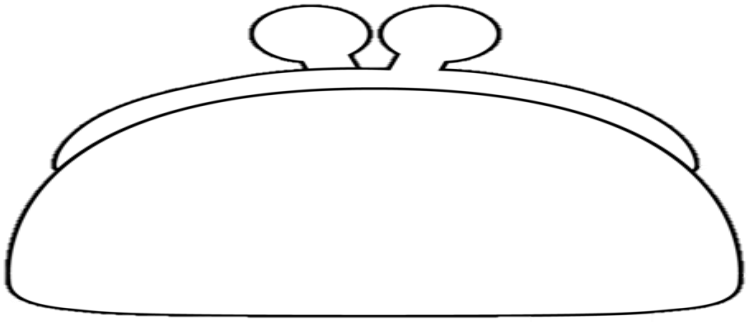

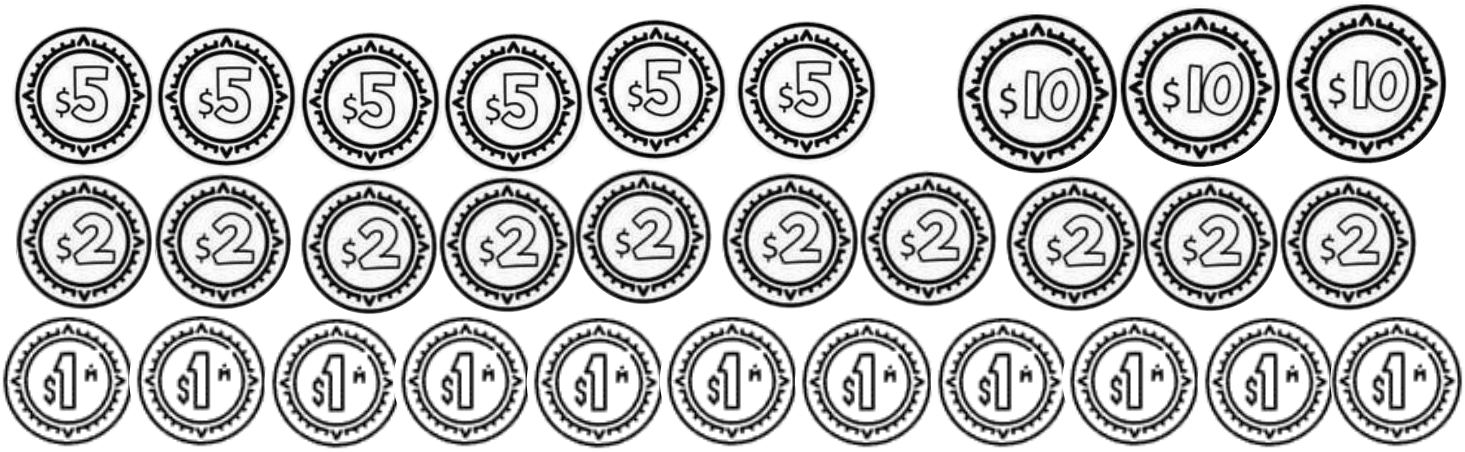

Sumas

Observa el siguiente video

https://www.youtube.com/watch?v=kSI10ZiEq4U&t=4s

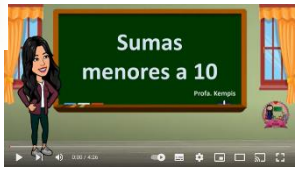

¿Cómo buscarlo en YouTube?

Profa Kempis Sumas menores a 10

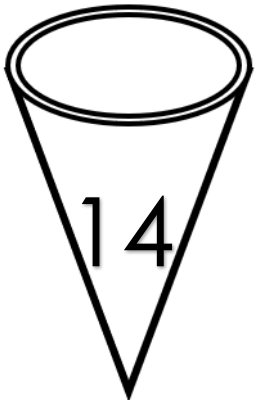

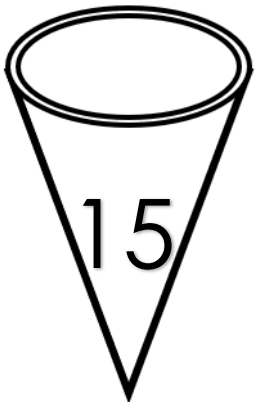

Recorta la bola de helado con la suma y pégala en el barquillo que tenga la respuesta correcta

7+2=

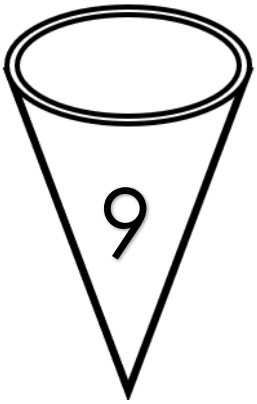

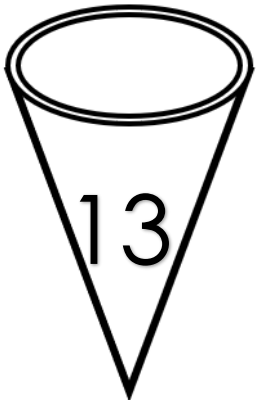

10+10=

10+5=

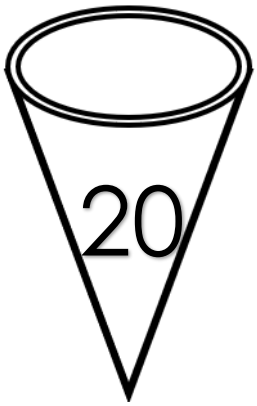

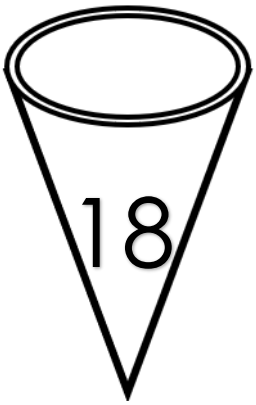

9+4=

11+7=

8+6=

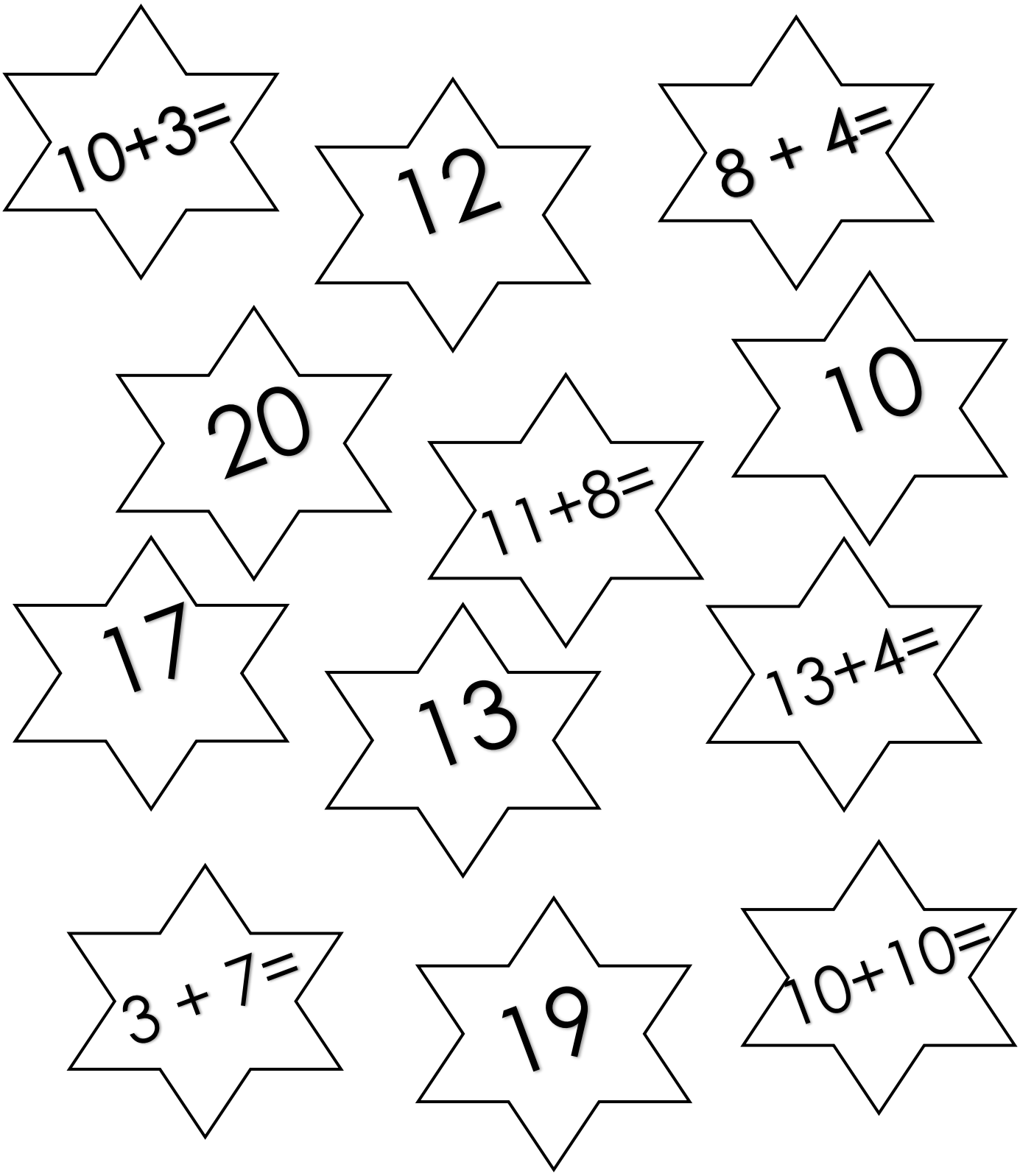

Indicación: recorta las estrellas, busca aquella que tenga la suma y la que tenga el resultado y pégalas una al lado de la otra.

Arriba, abajo, derecha o izquierda

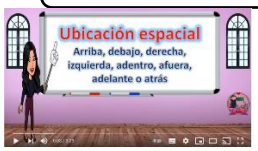

¿Cómo buscarlo en YouTube?

Observa el siguiente video y resuelve las actividades:
https://www.youtube.com/watch?v=VPnzl9VkTTc

Profa Kempis ubicación espacial

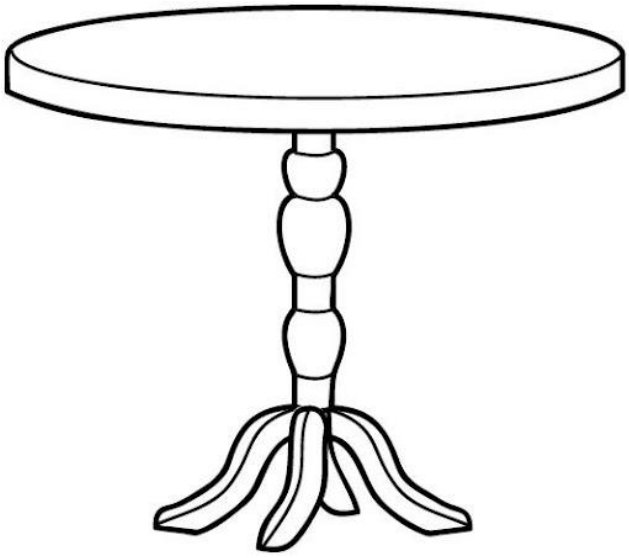

Arriba de la mesa dibuja un oso.
A la derecha de la mesa dibuja una flor.
Debajo de la mesa dibuja un zapato.
A la izquierda de la mesa dibuja una escoba.

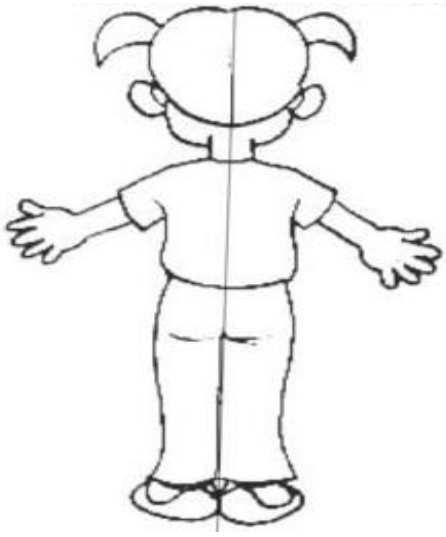

Colorea de amarillo la izquierda de la niña y de azul la derecha.

Figuras en cuadrícula

Observa el video y reproduce las figuras en la cuadrícula de la derecha:
https://www.youtube.com/watch?v=7Je_OqxlW4o&t=16s

¿Cómo buscarlo en YouTube?

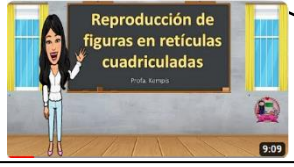

Profa Kempis Figuras en cuadrícula

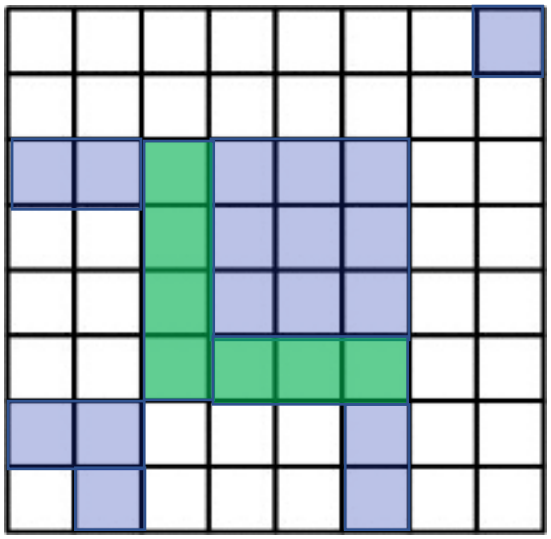

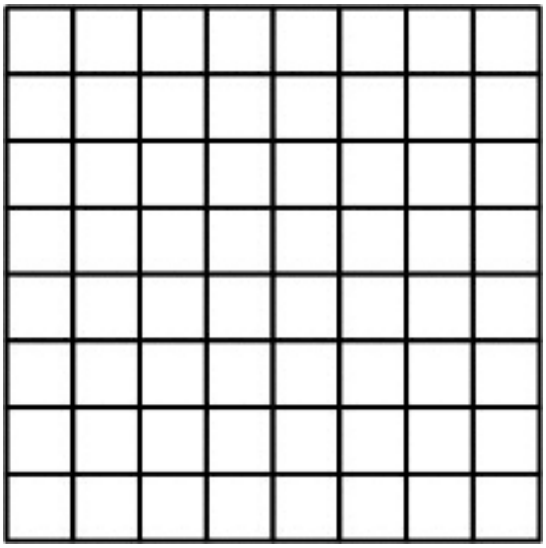

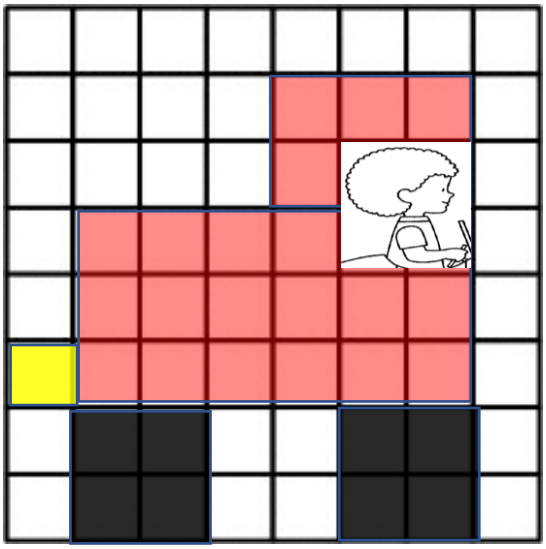

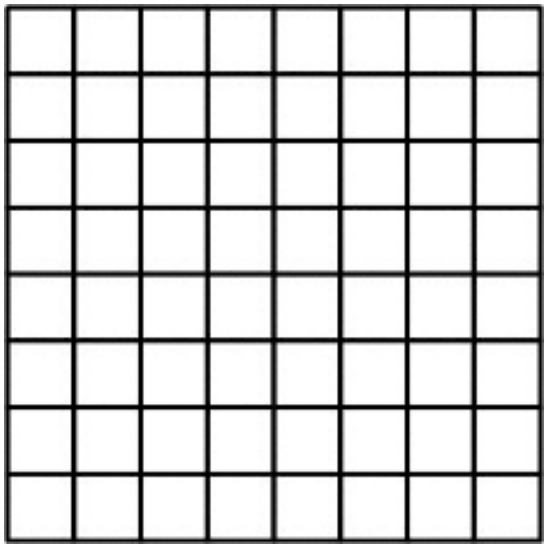

Figuras en cuadrícula

Elabora la imagen en la retícula cuadriculada de abajo.

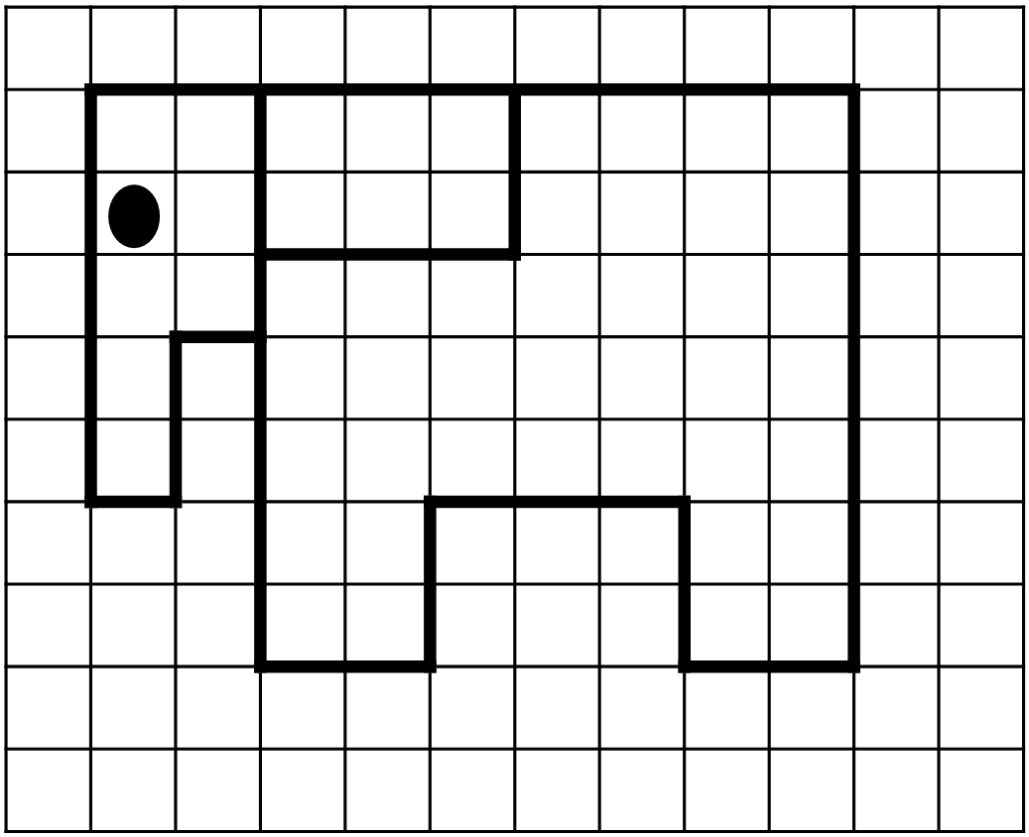

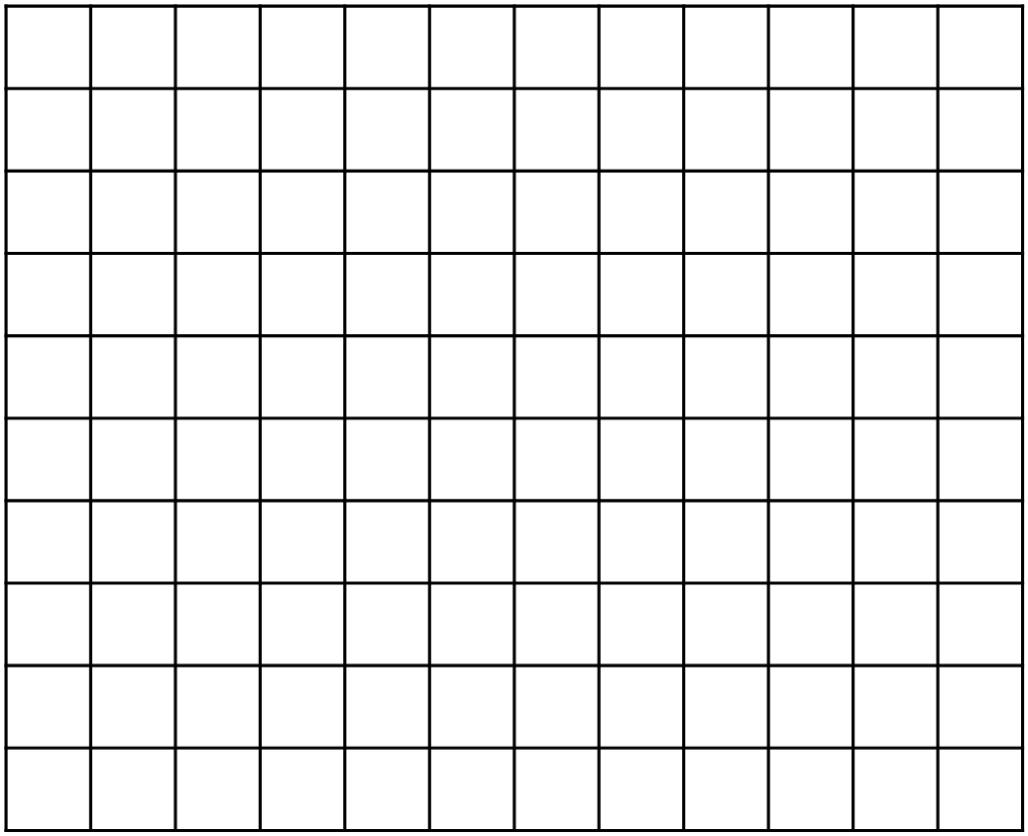

Figuras geométricas

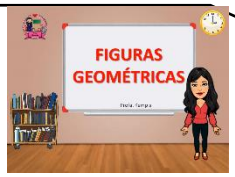

Observa el video, completa sus características con lo que falta. Recorta y pega las figuras donde corresponde:

https://www.youtube.com/watch?v=0GKGRrsI87A

¿Cómo buscarlo en YouTube?

Profa Kempis Figuras geométricas

Son superficies _____ delimitadas por _____(curvas o rectas).

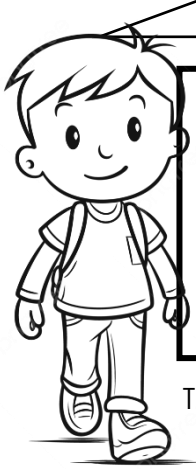

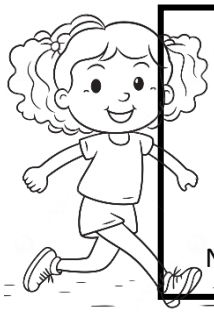

Nombre: Cuadrado

Tiene _____ lados iguales

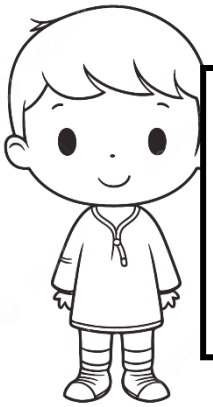

Nombre: _____

Tiene 3 lados

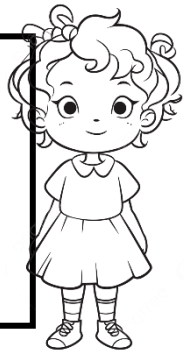

Nombre: _____

Tiene 4 lados

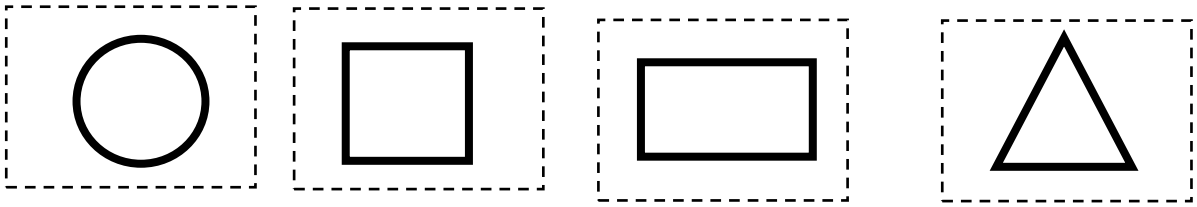

Figuras geométricas

Nombre: Círculo

Tiene 1 lado _____

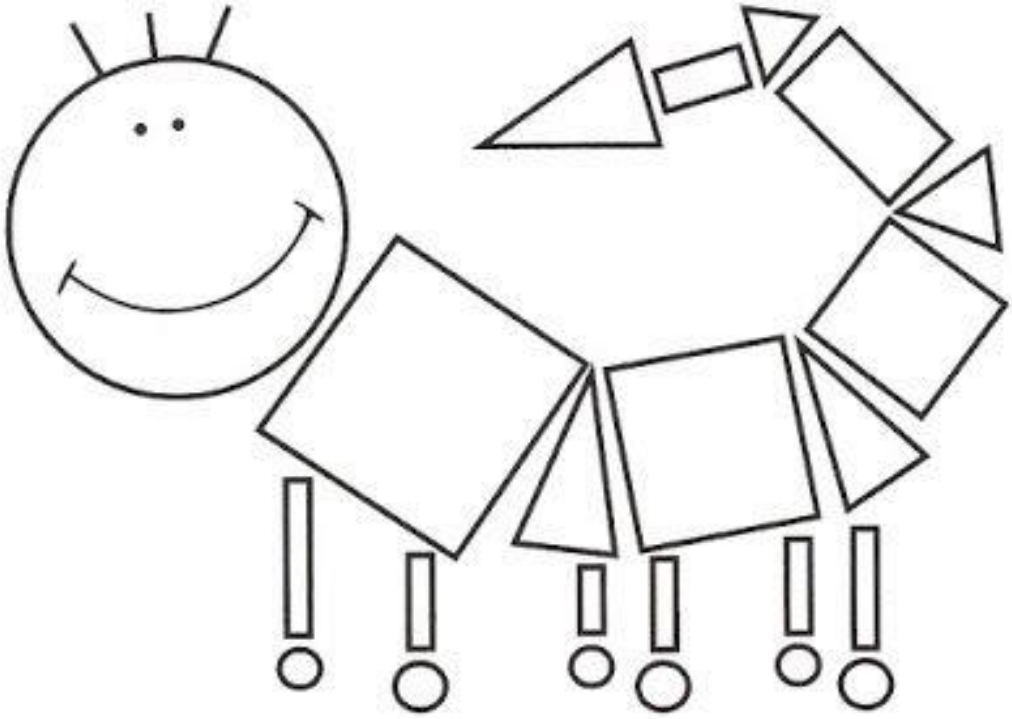

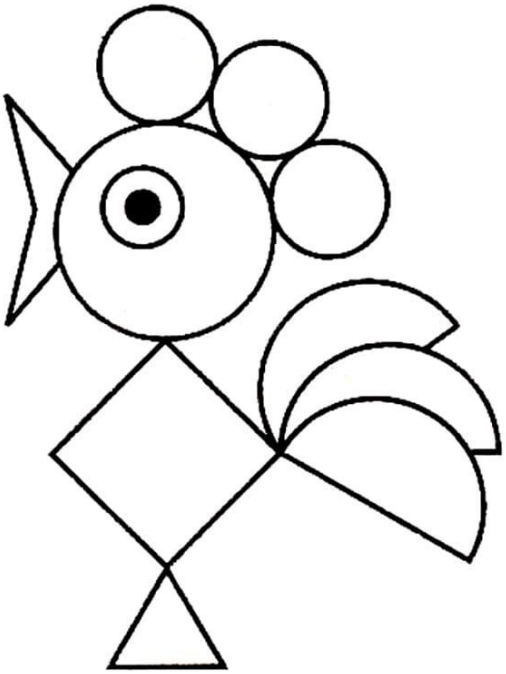

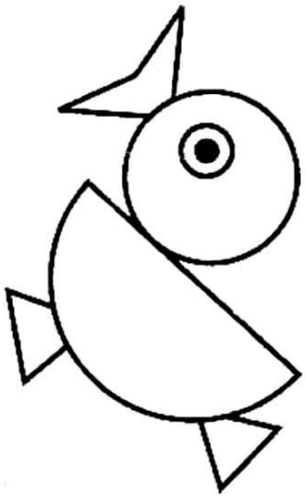

Observa las siguientes imágenes y colorea las figuras geométricas de acuerdo al color que se indica:

VERDE: Triángulos

ROJO: Cuadrado

AZUL: Círculo

MORADO: Rectángulo

Lados y vértices en las figuras

¿Cómo buscarlo en YouTube?

Profa Kempis short lados y vértices de las figuras geométricas

Observa el siguiente video y contesta la actividad

https://www.youtube.com/shorts/B2FStJwOZeg

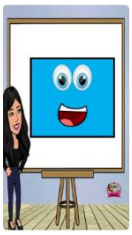

Vértice:

Punto en el que _____ dos _____ de la figura geométrica

lado:
es cada una de las _____ con la cual se forman los bordes o _____ de las _____

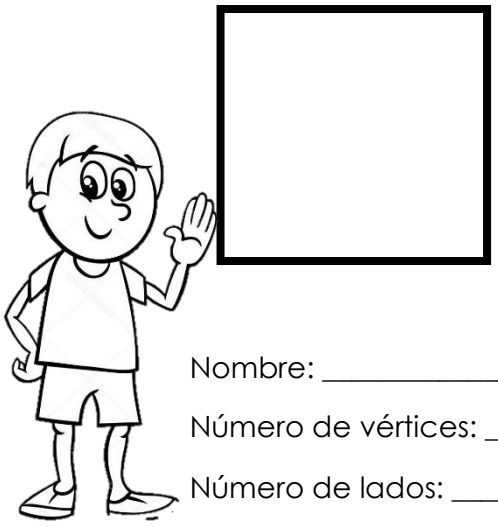

Escribe el nombre de la figura geométrica y marca sus vértices con rojo y escribe la cantidad de vértices que tiene y escribe cuantos lados tiene.

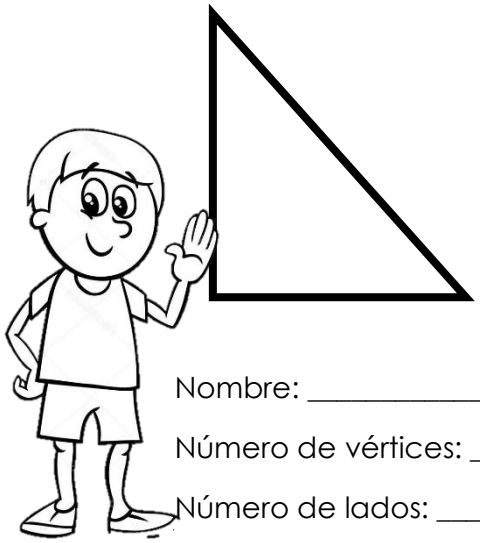

Nombre: _____

Número de vértices: _____

Número de lados: _____

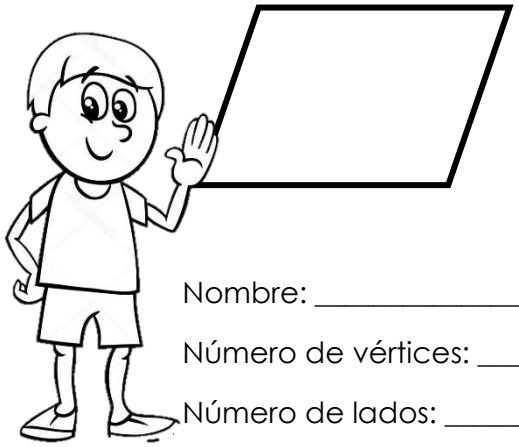

Nombre: _____

Número de vértices: _____

Número de lados: _____

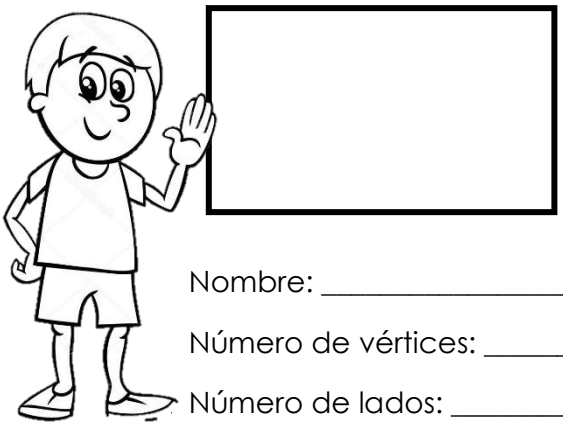

Nombre: _____

Número de vértices: _____

Número de lados: _____

Nombre: _____

Número de vértices: _____

Número de lados: _____

¿Qué figuras hay?

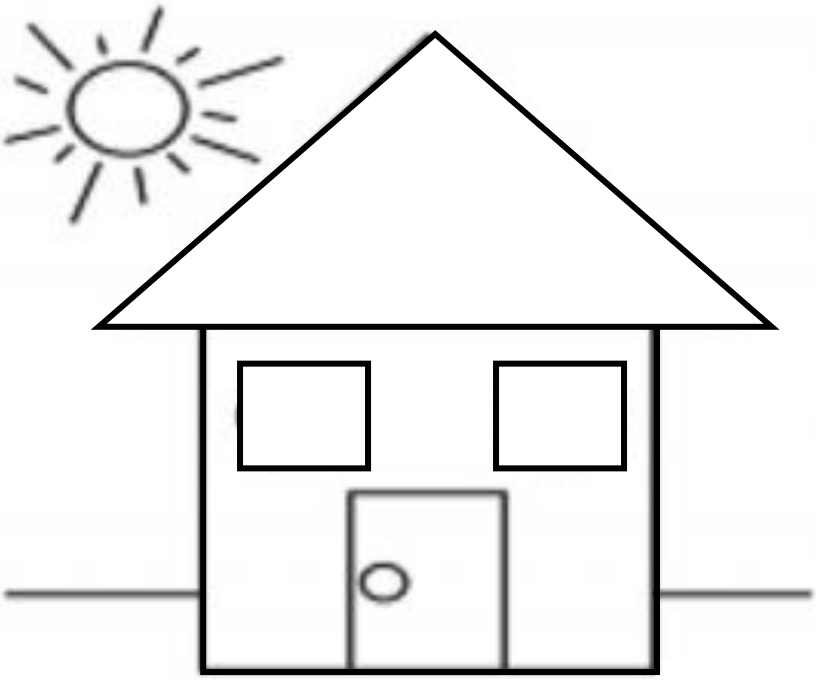

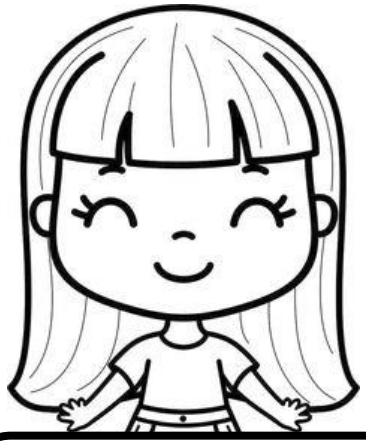

Observa la imagen e identifica las figuras que se te piden abajo, coloréalas de acuerdo a la indicación y menciona qué figura es, su número de lados y vértices:

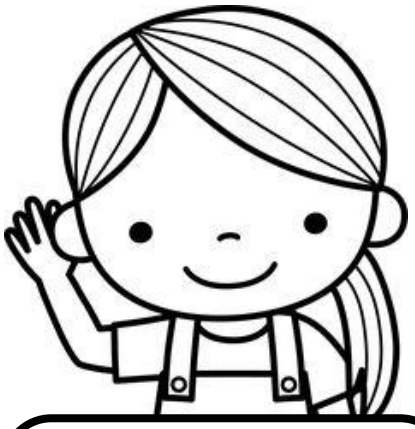

Techo de la casa: (verde)
Figura:_____
Lados: _____
Vértices: _____

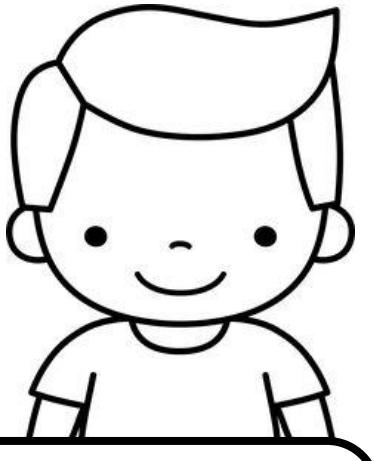

Puerta de la casa: (roja)
Figura:_____
Lados: _____
Vértices: _____

Ventana de la casa: (moradas)
Figura:_____
Lados: _____
Vértices: _____

Tangram

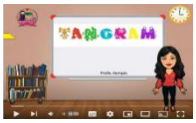

Observa el siguiente video:
https://www.youtube.com/watch?v=ulsxtibtp-U&t=264s

¿Cómo buscarlo en YouTube?

Profa Kempis el tangram

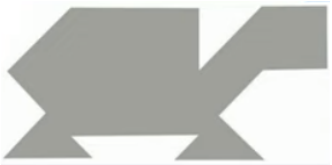

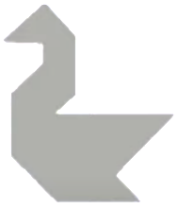

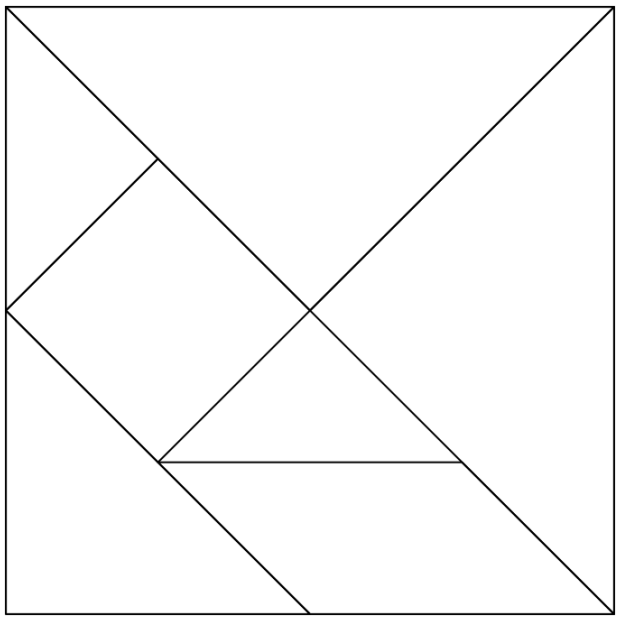

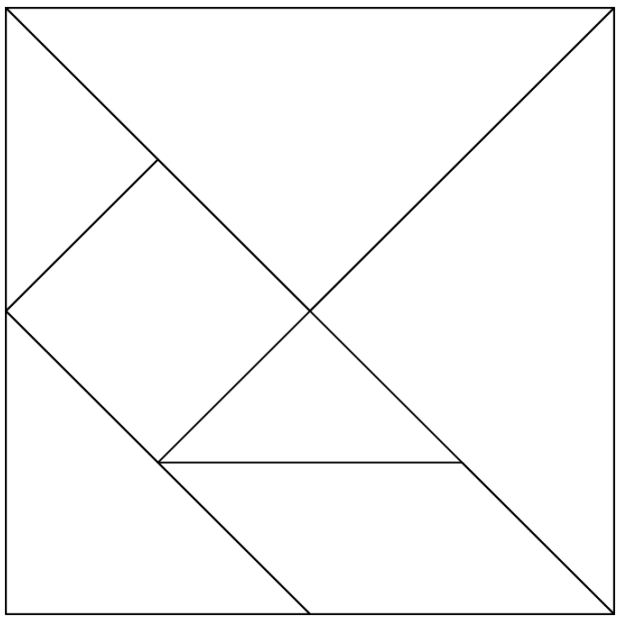

Recorta el tangram y arma dos figuras como se muestra en el video.

Tangram

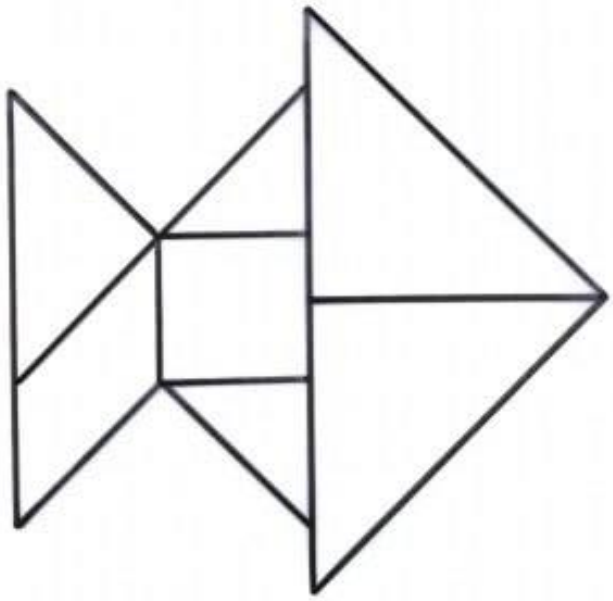

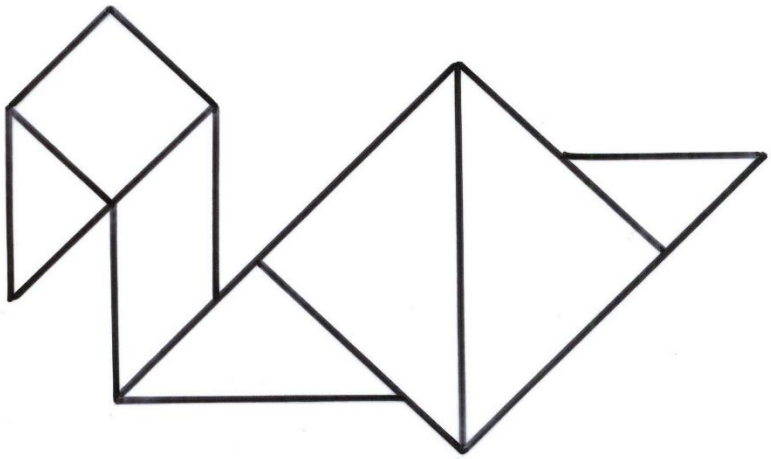

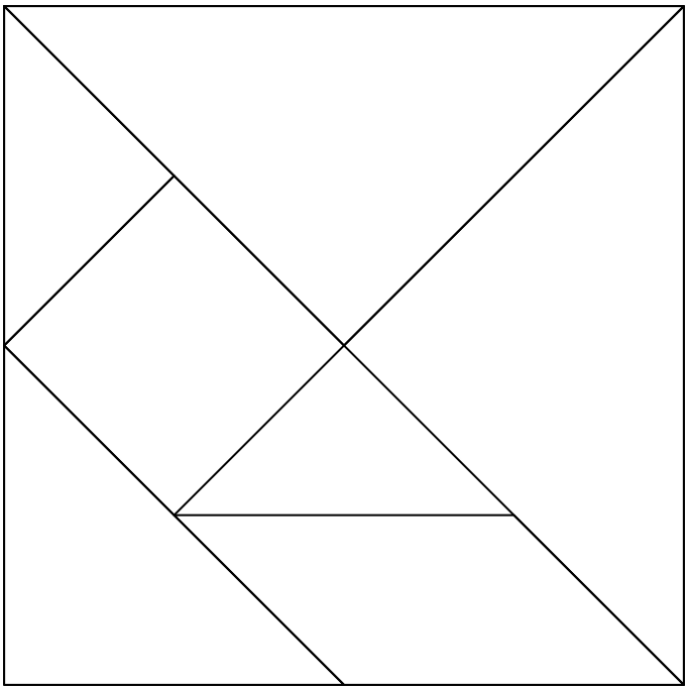

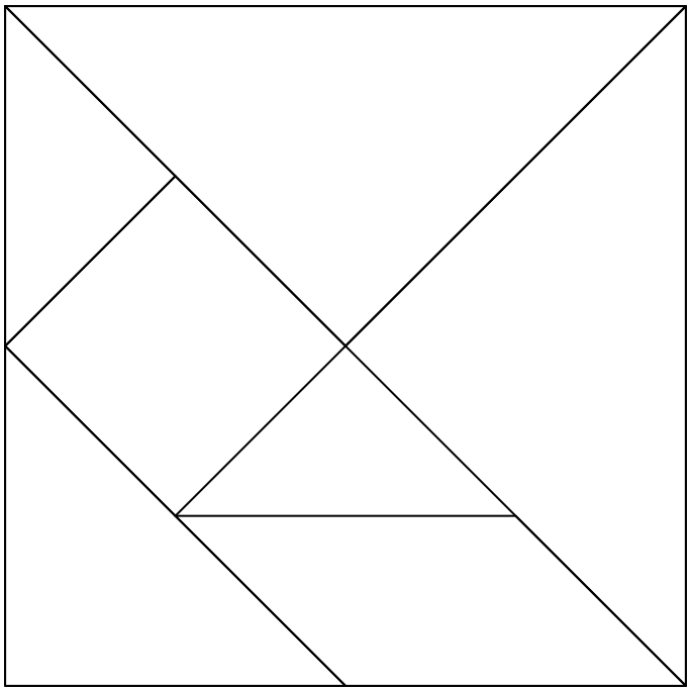

Observa las figuras, recorta el tangram y arma las figuras que se muestran.

Cuento tangram

Observa el siguiente video

https://www.youtube.com/watch?v=atPbexZF2aw

¿Cómo buscarlo en YouTube?

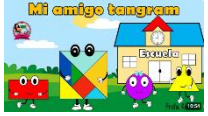

Profa Kempis Cuento Mi amigo Tangram

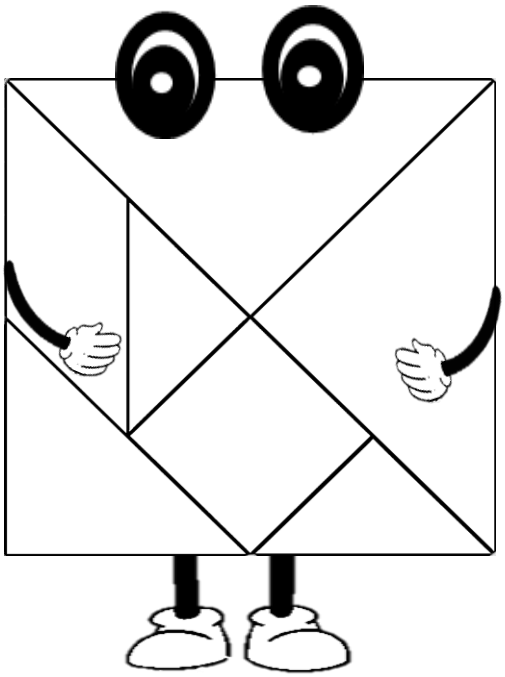

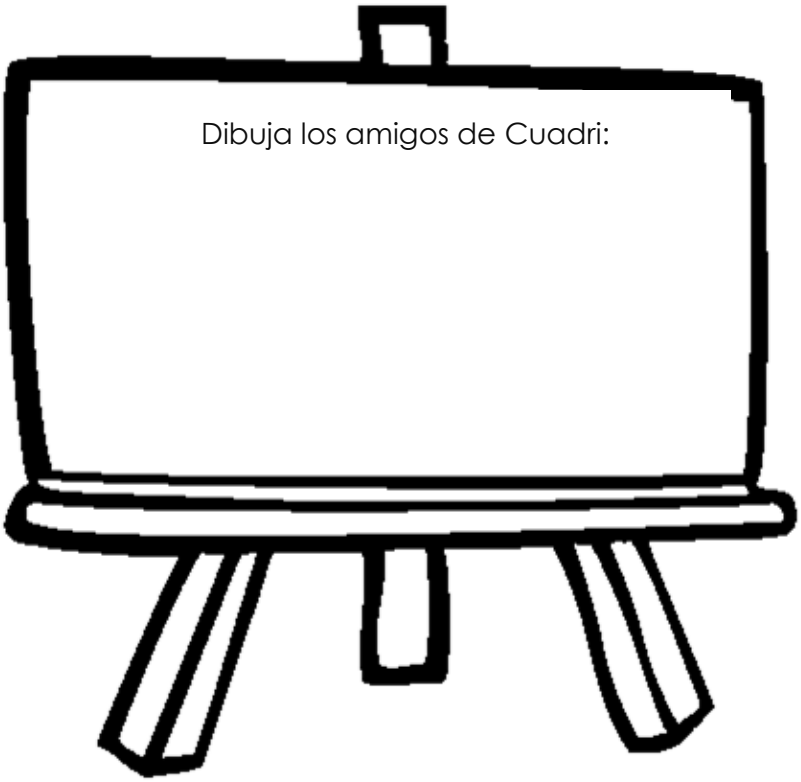

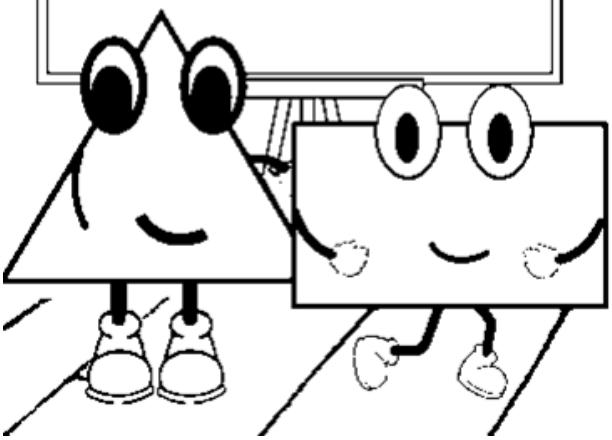

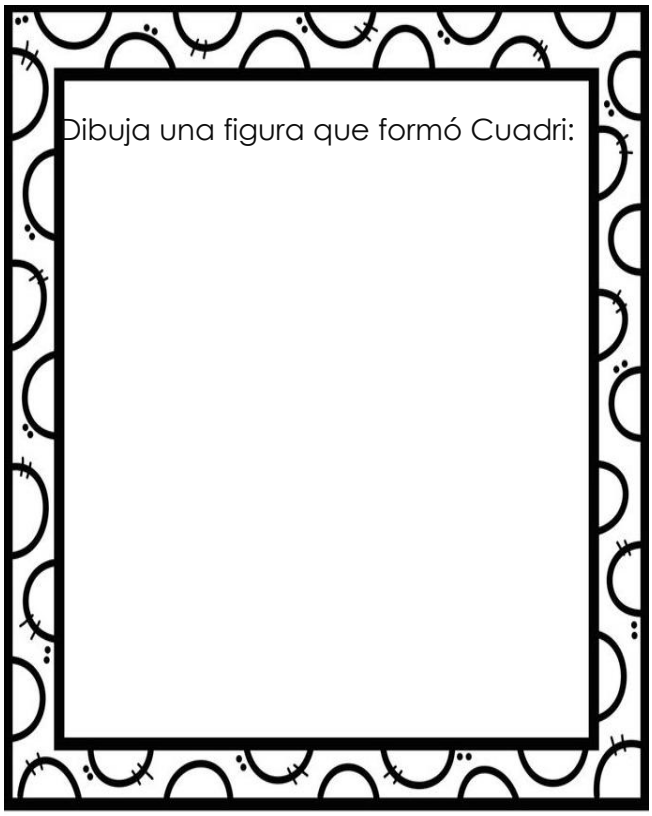

¿Qué dibujó el rectángulo y el triángulo?

¡Síguenos en las redes para más material!

En las siguientes páginas de Facebook y YouTube encuentras todo el material de forma gratuita

https://www.facebook.com/Profa-Kempis-105813251593792

https://www.youtube.com/channel/UC4mKdEYyM-zZZmkjRsaYENw

En la página de Facebook Profa Kempis encontrarás cada semana las **planeaciones y cuadernillos de actividades (anexos)** para que puedas descargarlos de forma **gratuita**

https://www.facebook.com/Profa-Kempis-105813251593792

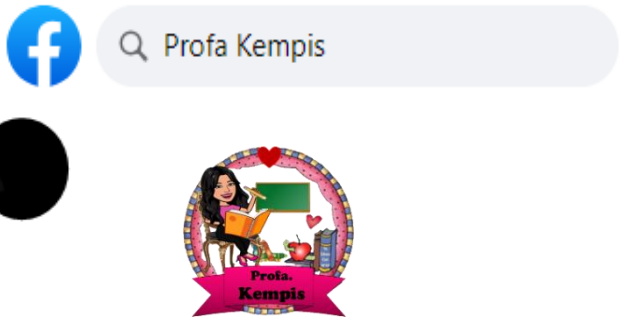

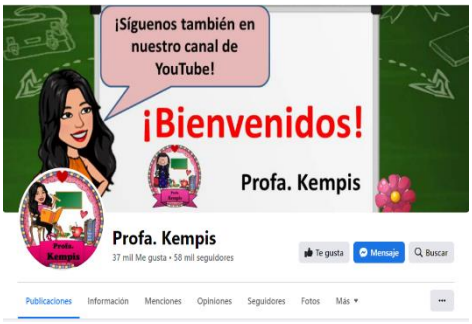